با رسم برش لازم شکل های زیر را به ۳ قسمت مساوی تقسیم کنید.

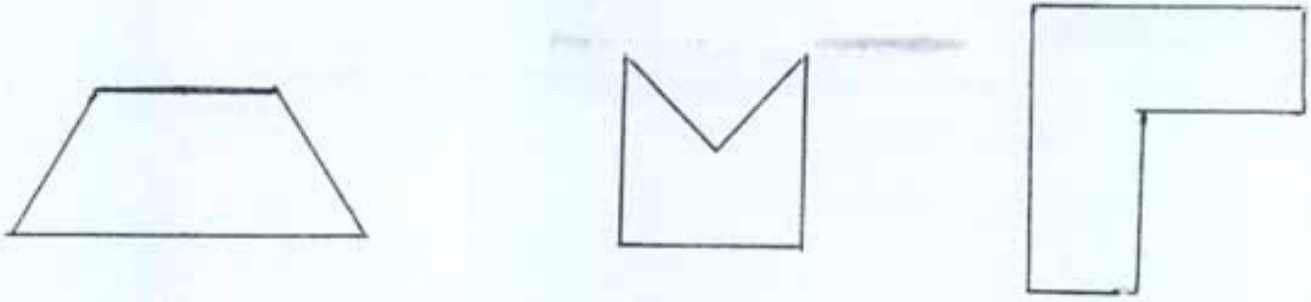

سه قسمت دیگر هر شکل را با توجه به خط های تقارن کامل کنید.

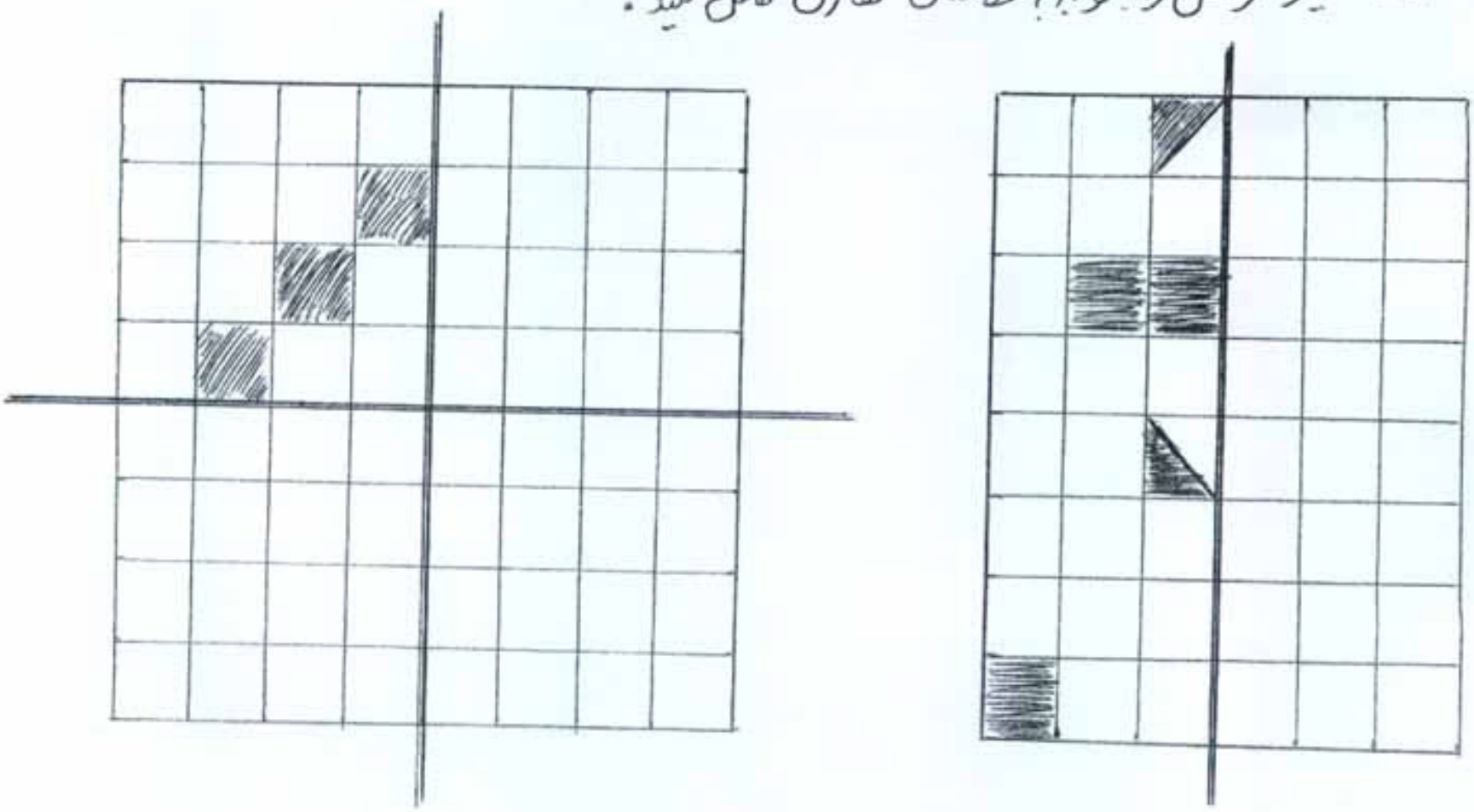

شکل های زیر چند گوشه و چند ضلع دارد.

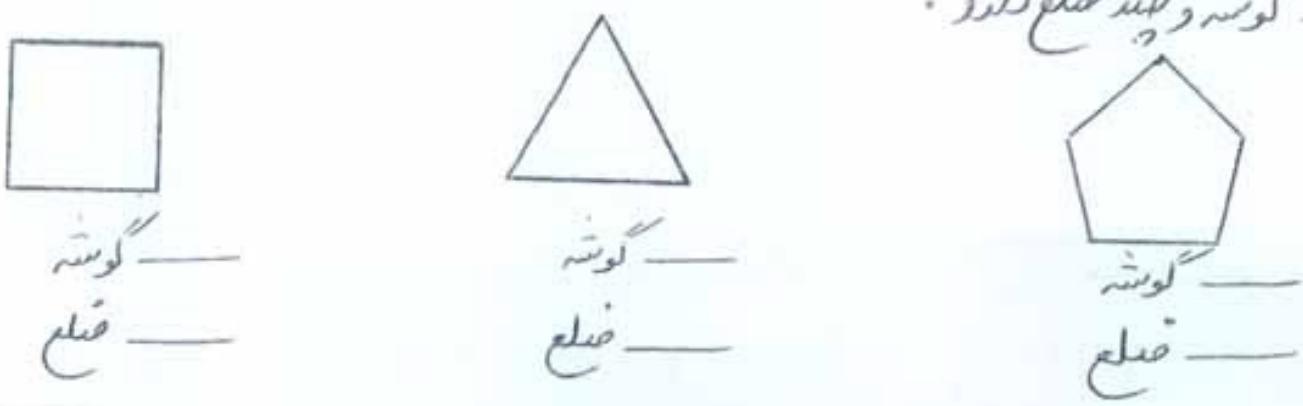

یادداشت آموزگار:

عزیزم موفق باشید
۹۲/۱۰/۱۶